Das betrogene Auge

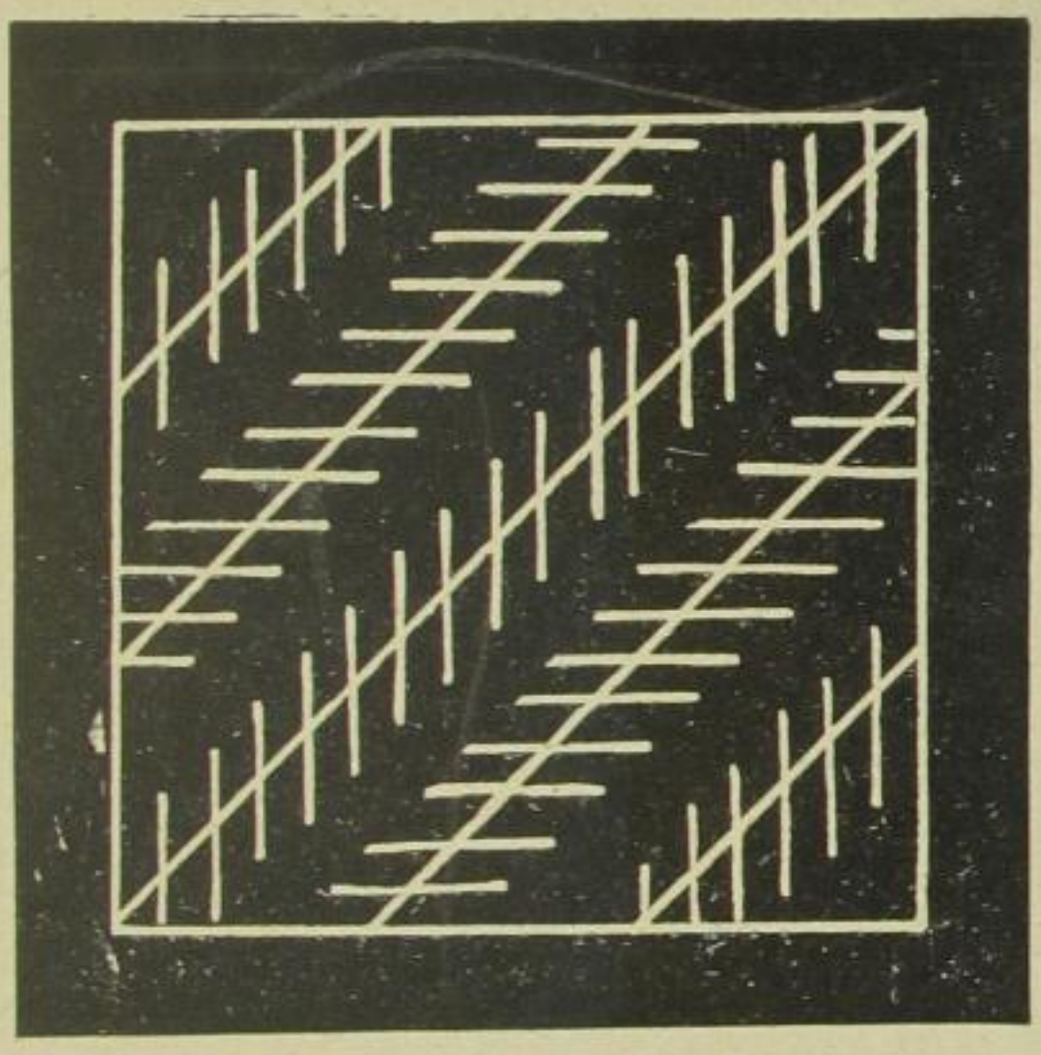

Ein jeder von uns, vorausgesetzt daß er normalsichtig ist, ist felsenfest von der Richtigkeit dessen, was er sieht, überzeugt. Wie oft hört man Menschen stolz behaupten: „Mein Augenmaß ist auf den Millimeter genau.“ Aber auch diese Menschen erliegen manchmal der Tücke des Objekts. Ja, wir wetten hundert zu eins, daß auch Sie selbst ihr in diesem Falle erlegen sind. Überzeugen Sie sich auf Seite 5880 selbst davon.

1.

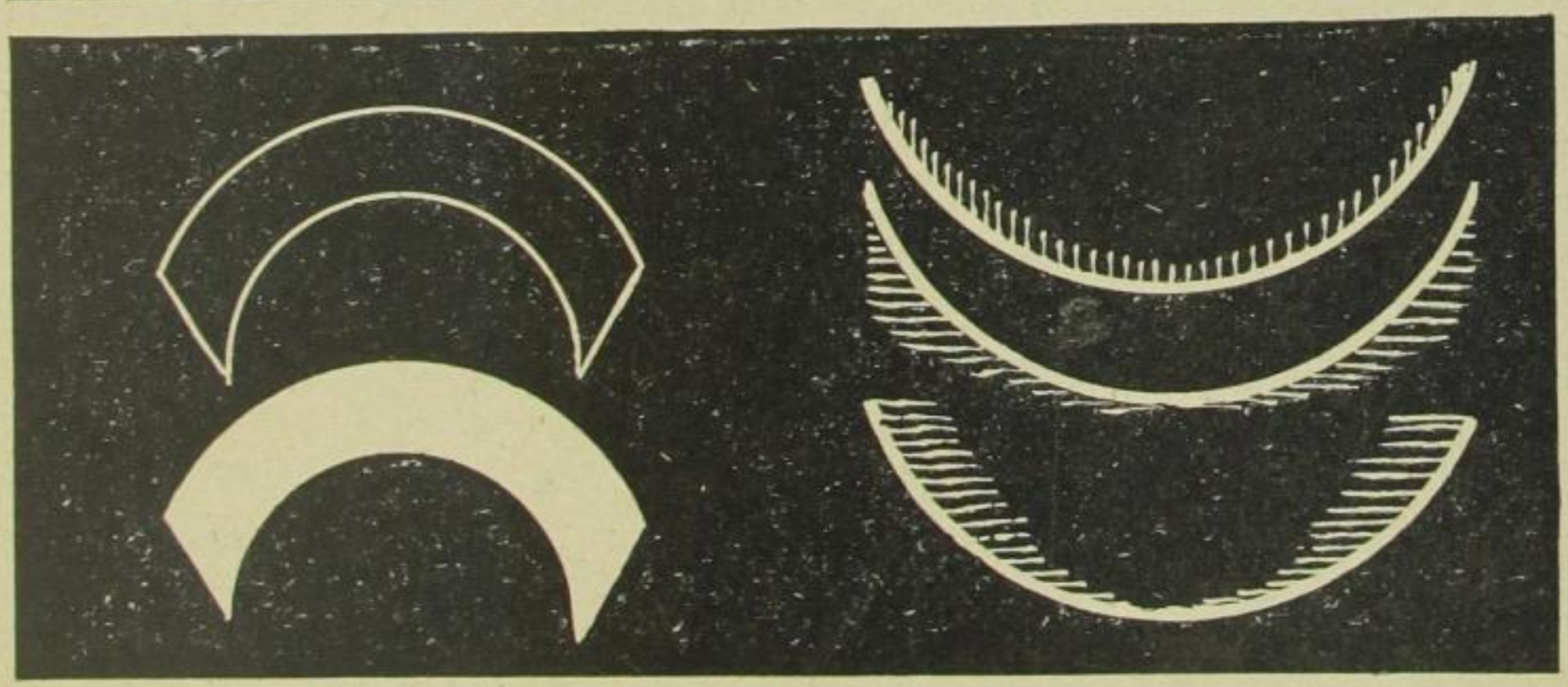

In welchem Verhältnis stehen die Längslinien zueinander?

2. Welche Figur ist größer: die obere oder die untere?

3.

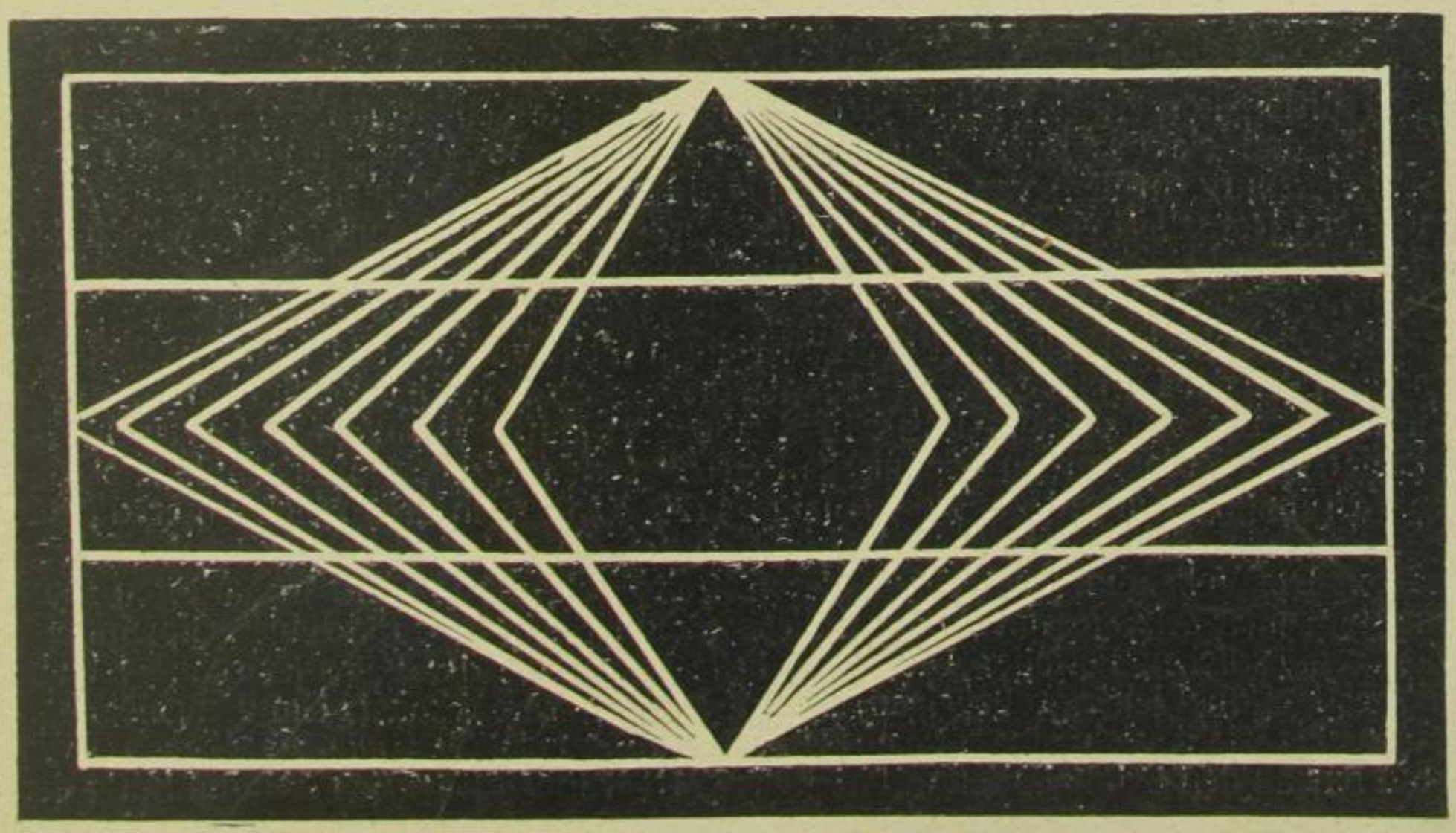

Welcher der drei Kreisbogen hat die größte Wölbung?

4. Halten Sie die beiden Längslinien für gebogen oder gerade?

SLUB Wir führen Wissen. http://digital.slub-dresden.de/id368358409-19310800/79 gefördert von der Deutschen Forschungsgemeinschaft DFG UNIVERSITÄT ERFURT